ΤΑΞΗ: **Α΄ ΓΕΝΙΚΟΥ ΛΥΚΕΙΟΥ**

ΜΑΘΗΜΑ: **ΦΥΣΙΚΗ**

Ημερομηνία: Τετάρτη 11 Απριλίου 2018
Διάρκεια Εξέτασης: 2 ώρες

ΑΠΑΝΤΗΣΕΙΣ

ΟΕΦΕ

ΘΕΜΑ Α

Α1. **α**

Α2. **γ**

Α3. **γ**

Α4. **α**

Α5. **ΣΩΣΤΟ – ΛΑΘΟΣ – ΣΩΣΤΟ – ΛΑΘΟΣ – ΣΩΣΤΟ**

ΘΕΜΑ Β

Β1. **Σωστή η απάντηση γ.**

Από το διάγραμμα 1 x=f(t), που περιγράφει την κίνηση του σώματος 1, μπορούμε να υπολογίσουμε την μετατόπιση ως εξής,

$$\Delta x_1 = x_{\tau\varepsilon\lambda} - x_{\alpha\rho\chi} \Rightarrow \Delta x_1 = -50m - 50m \Rightarrow \Delta x_1 = -100m$$

Από το διάγραμμα 2, υ=f(t), που περιγράφει την κίνηση του σώματος 2, μπορούμε να υπολογίσουμε την μετατόπιση από το εμβαδόν της γραφικής παράστασης ως εξής,

$$\Delta x_2 = \text{Εμβαδό}_{(\tau\rho\alpha\pi\varepsilon\zeta\acute{\iota}o\upsilon)} = \frac{B+\beta}{2}\upsilon = \frac{8+4}{2}10 = 60\text{, δηλαδή } \Delta x_2 = 60m$$

Ο λόγος των μετατοπίσεων είναι: $\frac{\Delta x_1}{\Delta x_2} = \frac{-100}{60} \Rightarrow \mathbf{\frac{\Delta x_1}{\Delta x_2} = -\frac{5}{3}}$

Β2.

1. **Σωστή η απάντηση α.**

$K_1 = \frac{K_0}{4} \Rightarrow \frac{1}{2}mu_1^2 = \frac{\frac{1}{2}mu_0{}^2}{4} \Rightarrow u_1{}^2 = \frac{u_0{}^2}{4} \Rightarrow u_1 = \frac{u_0}{2}$

2.

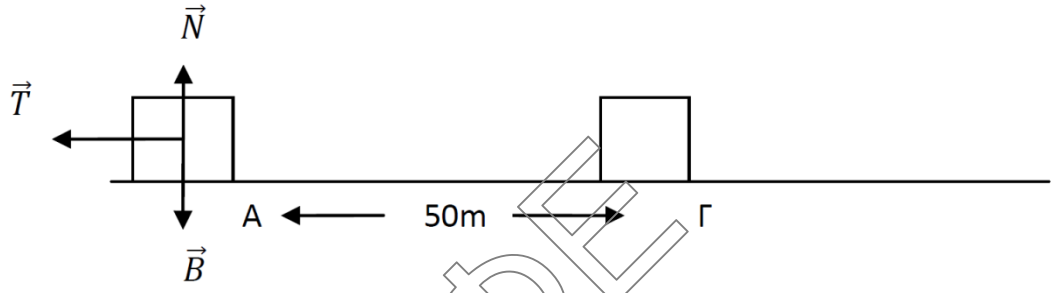

Σωστή η απάντηση α.

Εφαρμόζω Θ.Μ.Κ.Ε $_{A\to\Gamma}$: $\Delta K = \Sigma W_F \Rightarrow K_1 - K_0 = W_B + W_N + W_T \Rightarrow$

$\Rightarrow 1000 - 250 = 0 + 0 - T\cdot 50 \Rightarrow T = 15N$

ΟΕΦΕ

ΘΕΜΑ Γ

Γ1. Από την εξίσωση κίνησης που δίνεται έχουμε ότι την t = 0, u_0 = 10 m/s και a = -8m/s^2. Άρα η κίνηση του σώματος είναι ευθύγραμμη ομαλά επιβραδυνόμενη και το μέτρο της επιβράδυνσης είναι $|a|$ = 8 m/s^2.

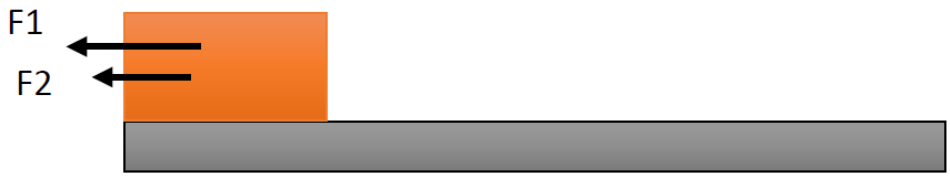

Γ2. $\Sigma F = m\cdot\alpha$

$\Sigma F = 2\cdot 8$

$\Sigma F = 16N$ άρα $\Sigma F \neq F1$

οπότε ασκείται και άλλη δύναμη ομόρροπη της F1 με μέτρο

$\Sigma F = F_1 + F_2$

$F_2 = 16 - 10$

F_2 = 6N

Γ3. Την t = 0 το Σ_1 είναι στην θέση x = 0. Όταν θα έχει διανύσει 6m θα βρίσκεται στην θέση x = 6m. Άρα

$x=10t-4t^2$

$6=10t-4t^2$

$4t^2-10t+6=0$

$2t^2-5t+3=0$

$\Delta=25-24=1$

$t=\frac{5\pm1}{4}$ άρα $t=1{,}5s$ ή $t=1s$

και δεκτή λύση είναι η **t = 1s** από τον χρονικό περιορισμό της εκφώνησης.

Γ4. Το Σ_2 εκτελεί Ε.Ο.Κ. και αφού απείχε 10m από το Σ_1, την χρονική στιγμή της συνάντησης θα έχει διανύσει $s_2 = d - s_1$, άρα $s_2 = 10 - 6 = 4m$.

$s_2=\upsilon_2\cdot t$

$4=\upsilon_2\cdot 1$

$\mathbf{u_2 = 4\ m/s}$

ΟΕΦΕ

ΘΕΜΑ Δ

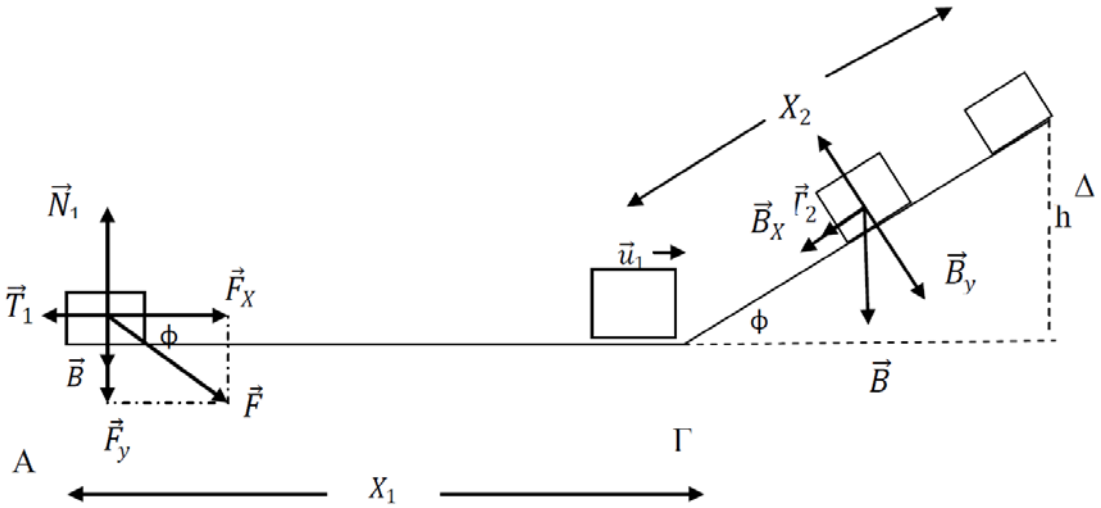

Δ1. $F_X = F\sigma\upsilon\nu\varphi = 16N$

$F_Y = F\eta\mu\varphi = 12N$

Για την εύρεση της τριβής

Εφαρμόζω Θ.Μ.Κ.Ε από το Α στο Γ:

$\Delta K = \Sigma W_F \Rightarrow K_\Gamma - K_A = W_B + W_N + W_T + W_F \Rightarrow$

$\frac{1}{2} m\, u_1^2 - 0 = 0 + 0 - T_1 \Delta X_1 + F_X \Delta X_1 \Rightarrow$

$\mathbf{T_1 = 11N}$

Για την εύρεση του συντελεστή τριβής ολίσθησης ερμηνεύουμε την ισορροπία του σώματος στον άξονα ψ:

$\Sigma F_y = 0 \Rightarrow N_1 - B - F_y = 0 \Rightarrow N_1 = 22N$

Άρα $T_1 = \mu N_1 \Rightarrow$ **μ = 0,5**.

Δ2. $B_X = B\eta\mu\varphi = mg\eta\mu\varphi = 6N$

$B_y = B\sigma\upsilon\nu\varphi = mg\sigma\upsilon\nu\varphi = 8N$

Από την ισορροπία του σώματος στον άξονα y έχουμε:

$\Sigma F_y = 0 \Rightarrow N_2 - B_y = 0 \Rightarrow N_2 = 8N$

Άρα $T_2 = \mu_1 N_2 \Rightarrow T_2 = 4N$

Εφαρμόζω Θ.Μ.Κ.Ε από το Γ στο Δ:

$\Delta K = \Sigma W_F \Rightarrow$

$K_\Delta - K_\Gamma = W_B + W_N + W_T \Rightarrow$

$0 - \frac{1}{2} m\, u_1^2 = -B_X \Delta X_2 + 0 - T_2 \Delta X_2 \Rightarrow$

$\mathbf{\Delta X_2 = 5m.}$

Δ3. Για την κίνηση του σώματος από το σημείο Α μέχρι το σημείο Γ έχουμε: $Fo\lambda_x = ma_1 \Rightarrow F_x - T_1 = ma_1 \Rightarrow 16 - 11 = 1a_1 \Rightarrow$

$\boldsymbol{\alpha_1 = 5\,\frac{m}{s^2}}$

με κατεύθυνση προς τα δεξιά (θετικά) και για το χρονικό διάστημα που κινήθηκε $u_1 = a_1 \cdot \Delta t_1 \Rightarrow \mathbf{\Delta t_1 = 2s}$

Για την κίνηση του σώματος από το σημείο Γ μέχρι το σημείο Δ έχουμε: $Fo\lambda_X = m\alpha_2 \Rightarrow B_X + T_2 = m\alpha_2 \Rightarrow \boldsymbol{\alpha_2 = 10\,\frac{m}{s^2}}$ με κατεύθυνση προς τα αριστερά (αρνητικά) και για το χρονικό διάστημα που κινήθηκε

$u_2 = u_1 - a_2 \cdot \Delta t_2 \Rightarrow 0 = 10 - 10 \cdot \Delta t_2 \Rightarrow \mathbf{\Delta t_2 = 1s}$

ΟΕΦΕ

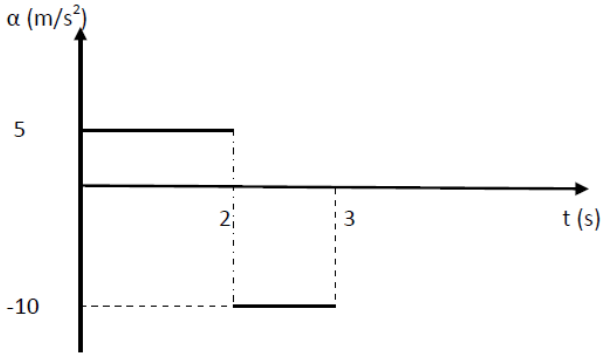

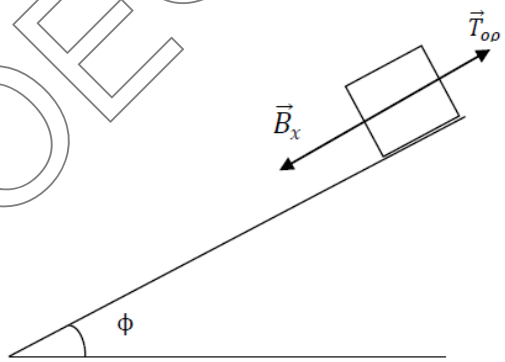

Δ4. Στο σημείο Δ το σώμα στιγμιαία ακινητοποιείται. Αμέσως μετά τείνει να ολισθήσει προς τα κάτω. Εφόσον η οριακή τριβή ισούται με την τριβή ολίσθησης έχουμε $T_{OP} = 4N < B_X = 6N$.

Άρα το σώμα θα κινηθεί προς τα κάτω και θα επιστρέψει στην βάση του κεκλιμένου.

ΟΕΦΕ